# Einen Zahlenstrahl auffüllen

Name:

**Fülle die Lücken auf dem Zahlenstrahl auf. Der Zahlenstrahl wächst mit jedem Strich um eine Einheit.**

**1)**

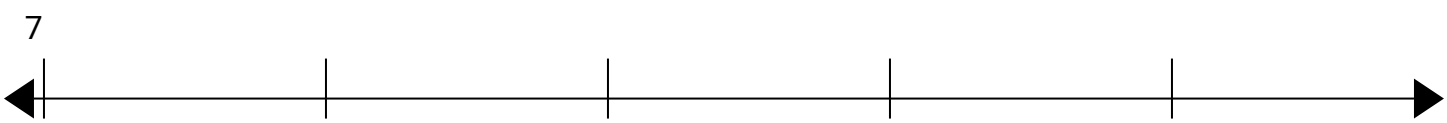


**2)**

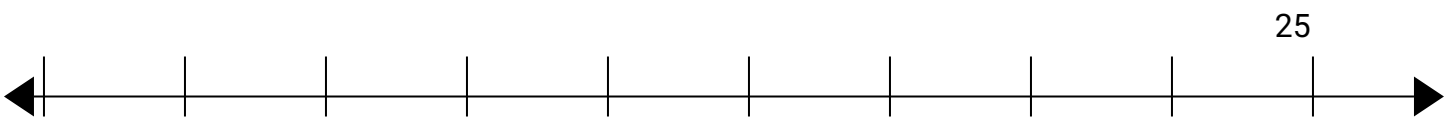


**3)**

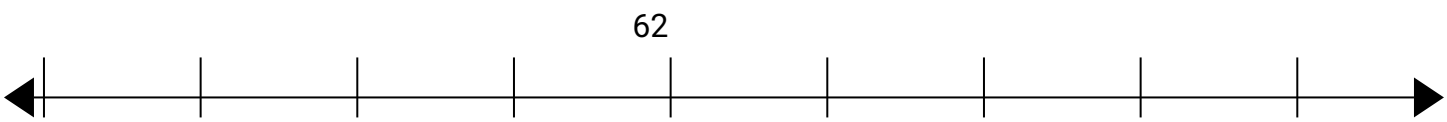


**4)**

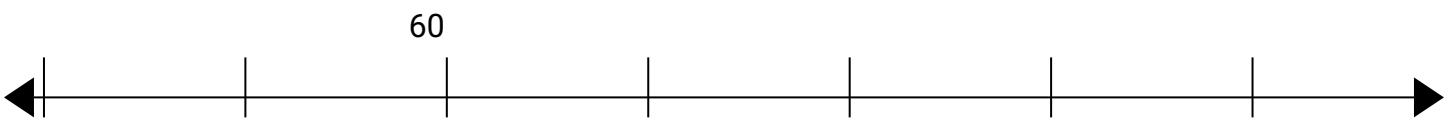


**5)**

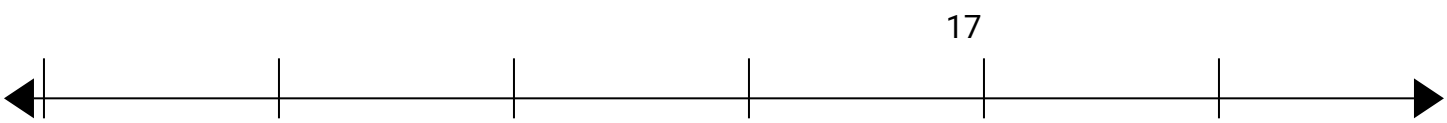


**6)**

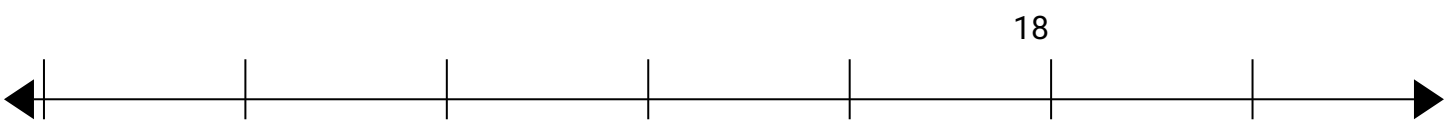


**7)**

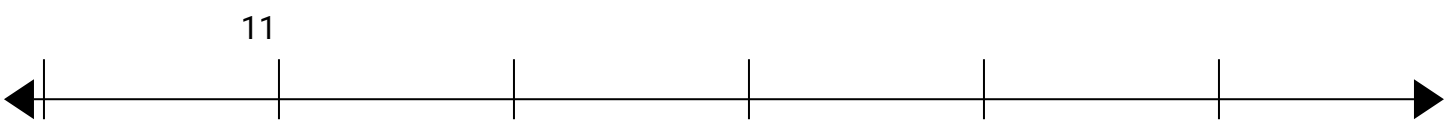


**8)**

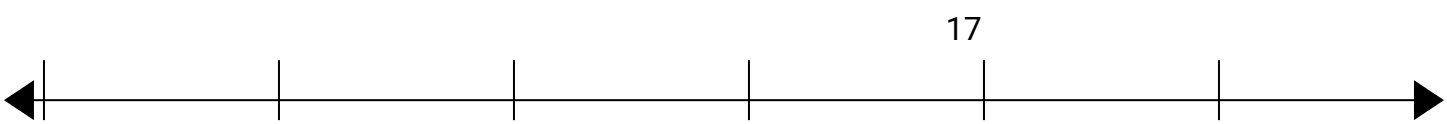


**9)**

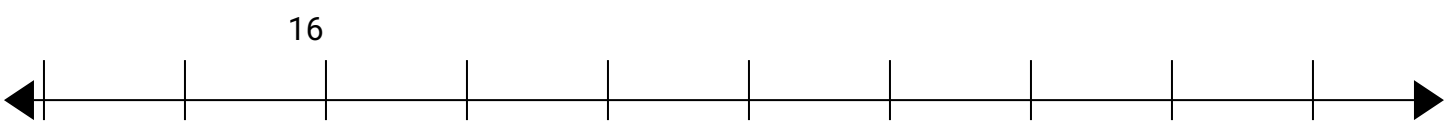


**10)**

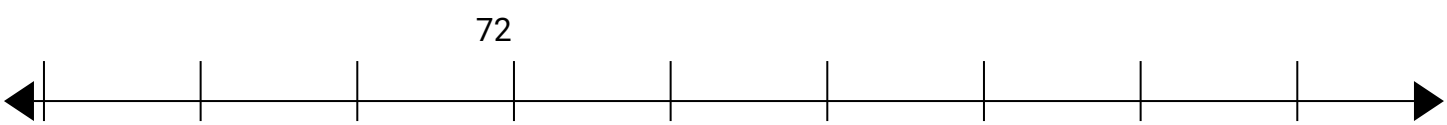




| 1-10 | 90 | 80 | 70 | 60 | 50 | 40 | 30 | 20 | 10 | 0 |
|---|---|---|---|---|---|---|---|---|---|---|

Einen Zahlenstrahl auffüllen

Name: **Lösungsschlüssel**

**Fülle die Lücken auf dem Zahlenstrahl auf. Der Zahlenstrahl wächst mit jedem Strich um eine Einheit.**

**1)** 7 8 9 10 11

**2)** 16 17 18 19 20 21 22 23 24 25

**3)** 58 59 60 61 62 63 64 65 66

**4)** 58 59 60 61 62 63 64

**5)** 13 14 15 16 17 18

**6)** 13 14 15 16 17 18 19

**7)** 10 11 12 13 14 15

**8)** 13 14 15 16 17 18

**9)** 14 15 16 17 18 19 20 21 22 23

**10)** 69 70 71 72 73 74 75 76 77