Erstellen von Flächen- und Umfangsrechtecke Name:

Verwenden Sie die folgenden Diagramme, um ein Rechteck mit der angezeigten Fläche/Umfang zu erstellen. Jedes SVGREPLACE = 1 Einheit(u). Antworten Sie mit der Länge und Höhe. Antworten variieren.

1)

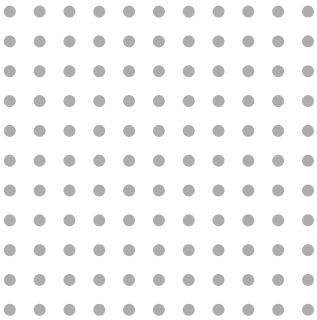

Umfang der 40-Einheiten.

2)

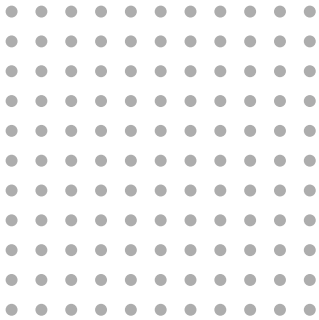

Umfang der 12-Einheiten.

3)

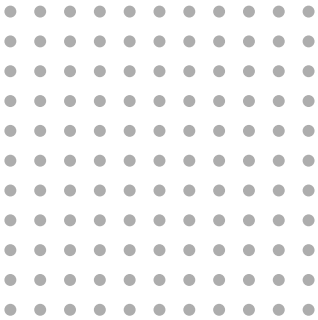

Fläche der 21-Quadrateinheiten.

4)

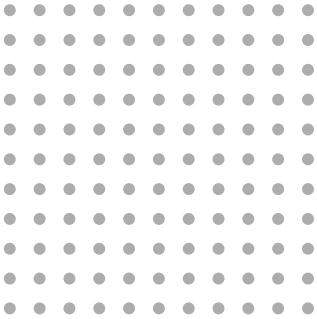

Umfang der 36-Einheiten.

5)

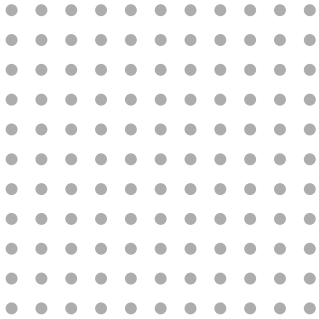

Umfang der 32-Einheiten.

6)

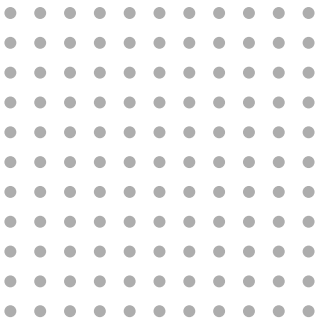

Umfang der 8-Einheiten.

7)

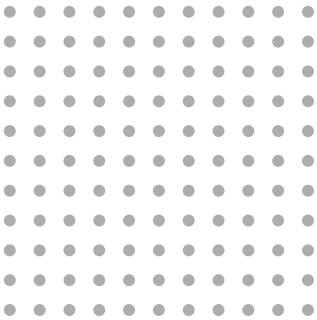

Fläche der 72-Quadrateinheiten.

8)

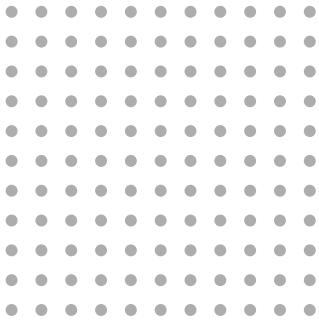

Fläche der 9-Quadrateinheiten.

9)

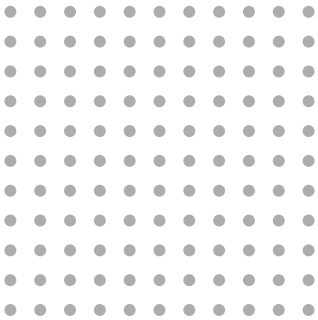

Fläche der 3-Quadrateinheiten.

10)

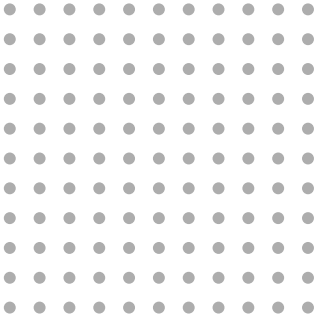

Fläche der 10-Quadrateinheiten.

11)

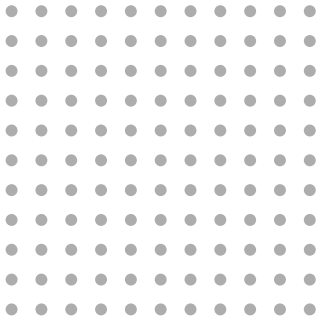

Umfang der 4-Einheiten.

12)

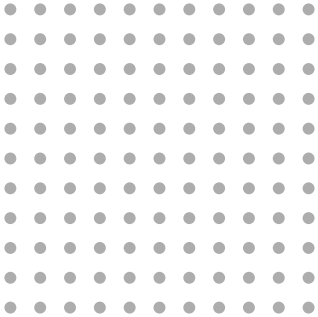

Fläche der 56-Quadrateinheiten.

Antworten

1. ____ ____ =40u
2. ____ ____ =12u
3. ____ ____ $=21u^2$
4. ____ ____ =36u
5. ____ ____ =32u
6. ____ ____ =8u
7. ____ ____ $=72u^2$
8. ____ ____ $=9u^2$
9. ____ ____ $=3u^2$
10. ____ ____ $=10u^2$
11. ____ ____ =4u
12. ____ ____ $=56u^2$

1-10	92	83	75	67	58	50	42	33	25	17
11-12	8	0								

Erstellen von Flächen- und Umfangsrechtecke Name: **Lösungsschlüssel**

Verwenden Sie die folgenden Diagramme, um ein Rechteck mit der angezeigten Fläche/Umfang zu erstellen. Jedes SVGREPLACE = 1 Einheit(u). Antworten Sie mit der Länge und Höhe. Antworten variieren.

1)

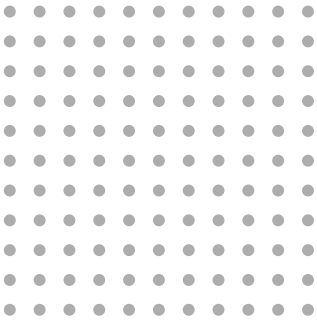

Umfang der 40-Einheiten.

2)

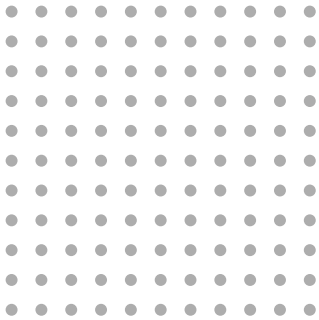

Umfang der 12-Einheiten.

3)

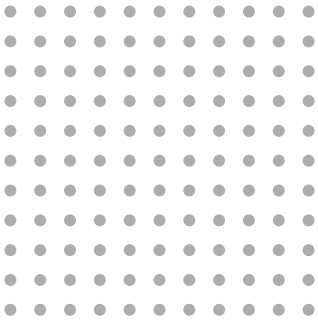

Fläche der 21-Quadrateinheiten.

4)

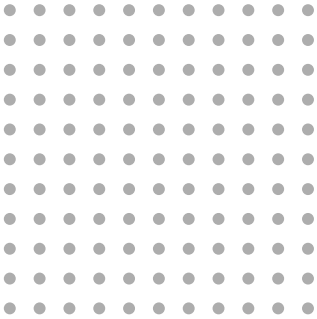

Umfang der 36-Einheiten.

5)

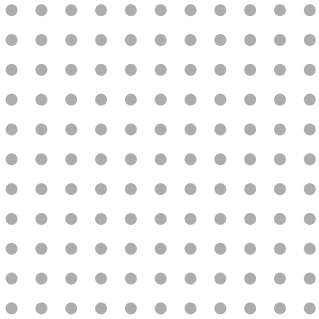

Umfang der 32-Einheiten.

6)

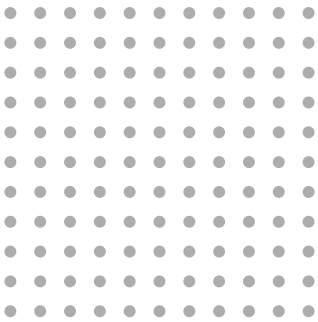

Umfang der 8-Einheiten.

7)

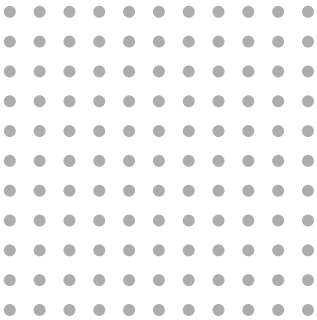

Fläche der 72-Quadrateinheiten.

8)

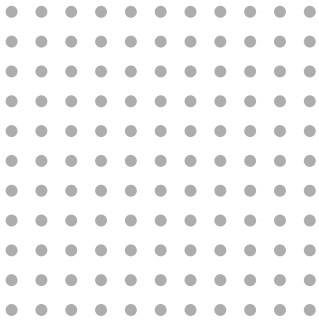

Fläche der 9-Quadrateinheiten.

9)

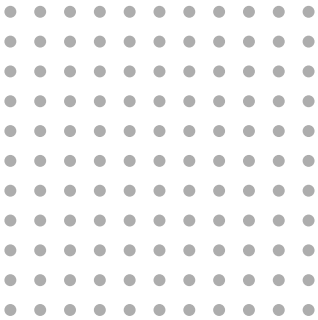

Fläche der 3-Quadrateinheiten.

10)

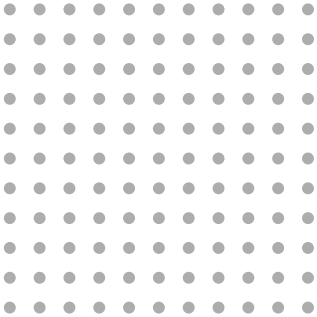

Fläche der 10-Quadrateinheiten.

11)

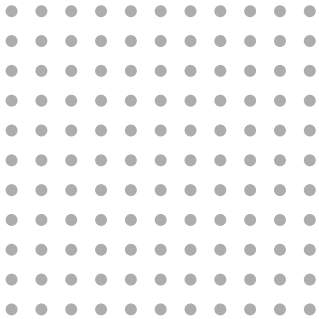

Umfang der 4-Einheiten.

12)

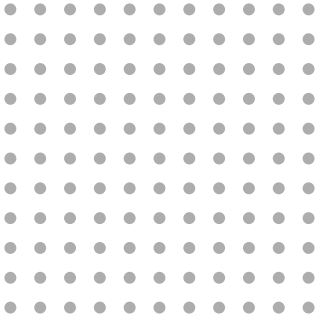

Fläche der 56-Quadrateinheiten.

Antworten

1. ____ ____ =40u
2. ____ ____ =12u
3. ____ ____ $=21u^2$
4. ____ ____ =36u
5. ____ ____ =32u
6. ____ ____ =8u
7. ____ ____ $=72u^2$
8. ____ ____ $=9u^2$
9. ____ ____ $=3u^2$
10. ____ ____ $=10u^2$
11. ____ ____ =4u
12. ____ ____ $=56u^2$

1-10	92	83	75	67	58	50	42	33	25	17
11-12	8	0								